VERIFICA DI GEOMETRIA

1. COLLEGA LE LINEE ALLA LORO DESCRIZIONE

LINEA SPEZZATA CHIUSA	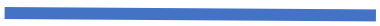
LINEA RETTA OBLIQUA	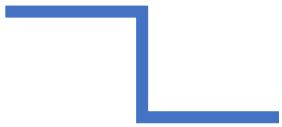
LINEA CURVA CHIUSA	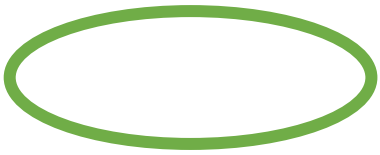
LINEA SPEZZATA APERTA	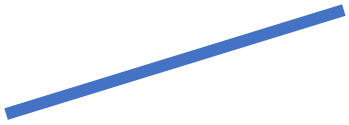
LINEA RETTA ORIZZONTALE	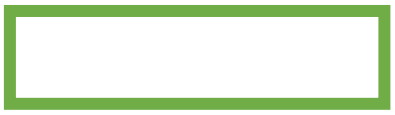

2.

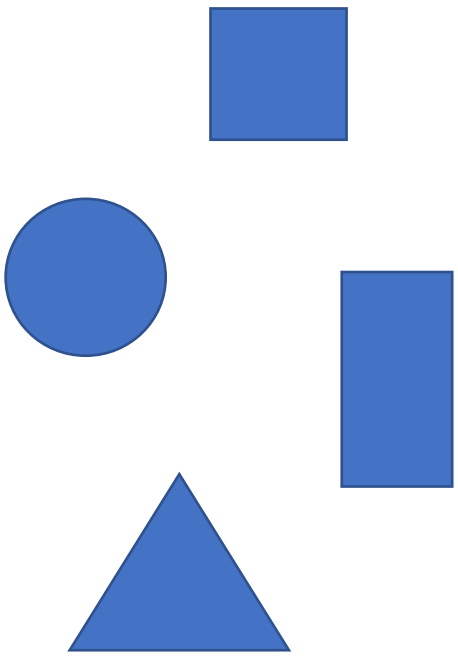

COLLEGA LE FIGURE PIANE AL LORO NOME

QUADRATO
RETTANGOLO
CERCHIO
TRIANGOLO

3. COMPLETA I RETICOLI

	A	B	C	D
3				
2				
1				

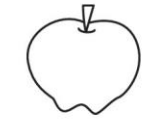
(A,3)

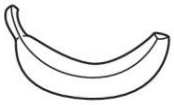
(C,2)

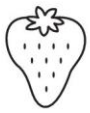
(B,1)

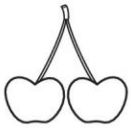
(D,3)

	A	B	C	D	E	F	G	H
5	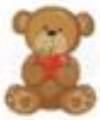						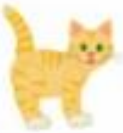	
4			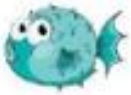					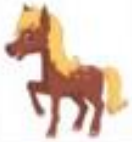
3							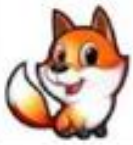	
2		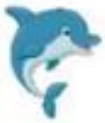						
1			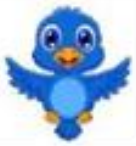				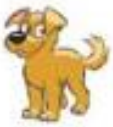	

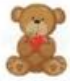	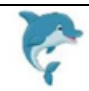	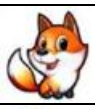
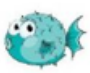	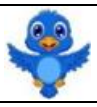	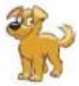